Prénom : _____ Date : _____

Mesure des masses

Regarde le dessin et trouve la masse de la poule, du canard et du cochon.

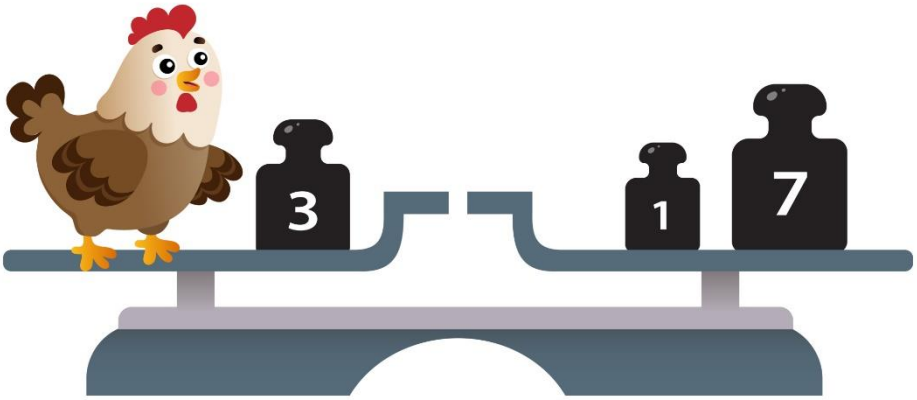

Réponse ☐

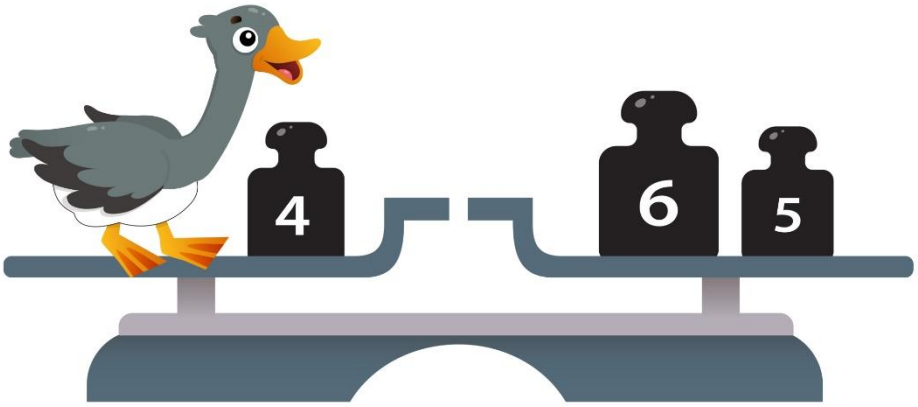

Réponse ☐

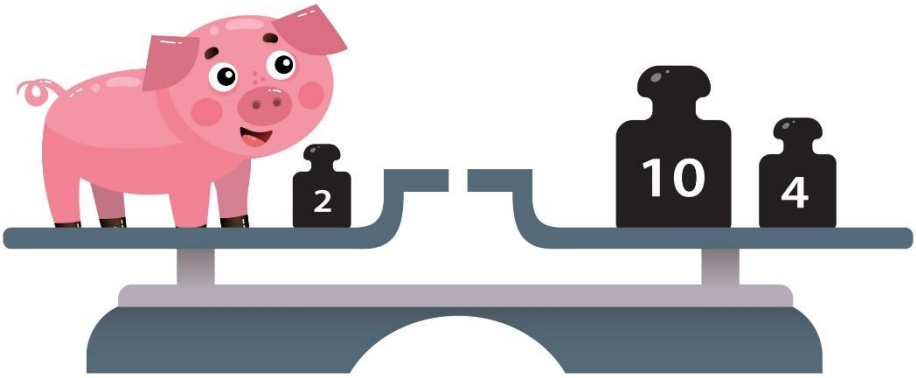

Réponse ☐